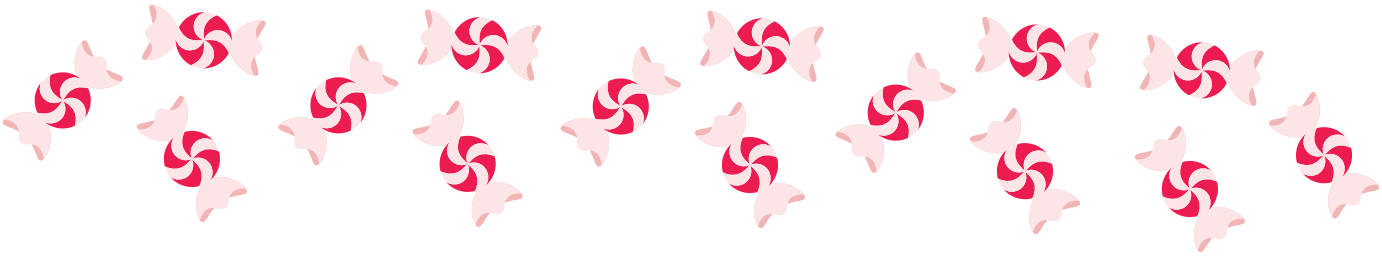

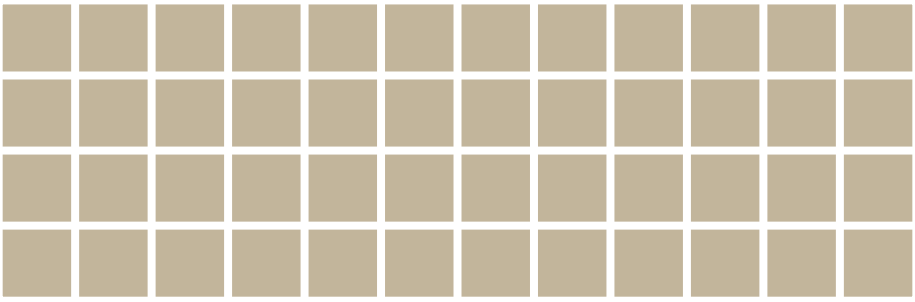

Ile przedmiotów zostanie po wykonaniu dzielenia?

Podziel cukierki na 7 części po 2 sztuki.

15:7=2 r _____

Podziel figurę na 2 części po 20 kostek

48:20=2 r _____

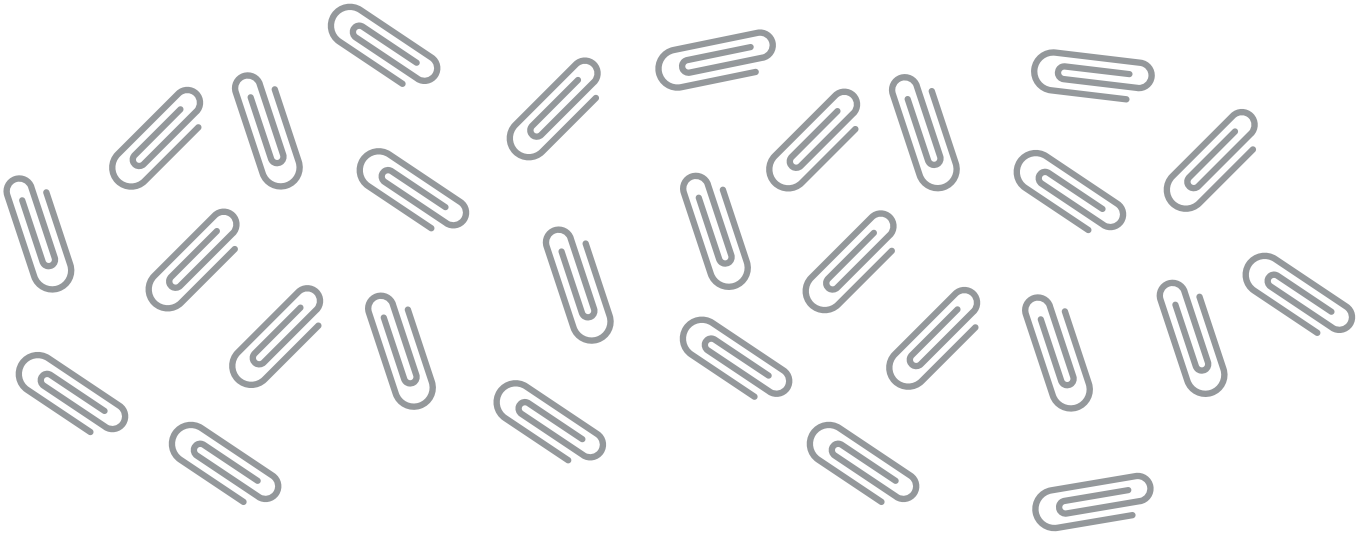

Podziel obwódką spinacze na 4 części po 6 sztuk.

28:4=6 r _____